CONTENU DU PLAN			
NOUE ET EMPANONS	FRECEM FÉDÉRATION ROMANDE DES ENTREPRISES DE CHARPENTERIE D'ÉBÉNISTERIE ET DE MENUISERIE — holzbauschweiz		
MATIERE: Préparation aux examens pratiques — EXERCICE 4	NOM:	DATE:	ECH.: 1 : 10

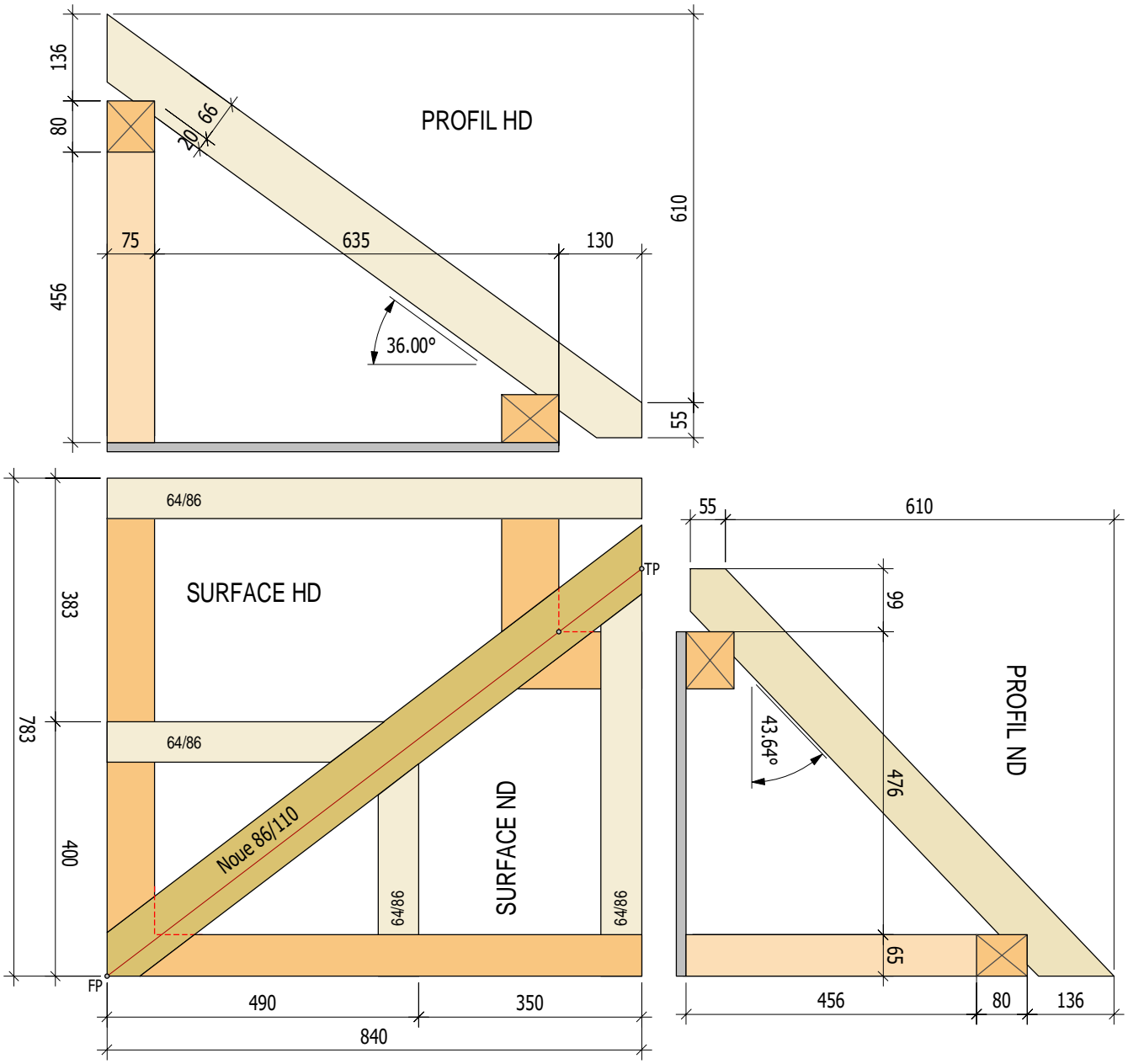

DEROULEMENT ET TEMPS A DISPOSITION :

Temps à disposition: **45 Minutes**

Dessinez la vue en plan et les profils (seulement ce qui est nécessaire).

Même hauteur pour le faîte HD et le faîte ND

Même hauteur pour la semelle HD et la semelle ND.

VUE EN PLAN

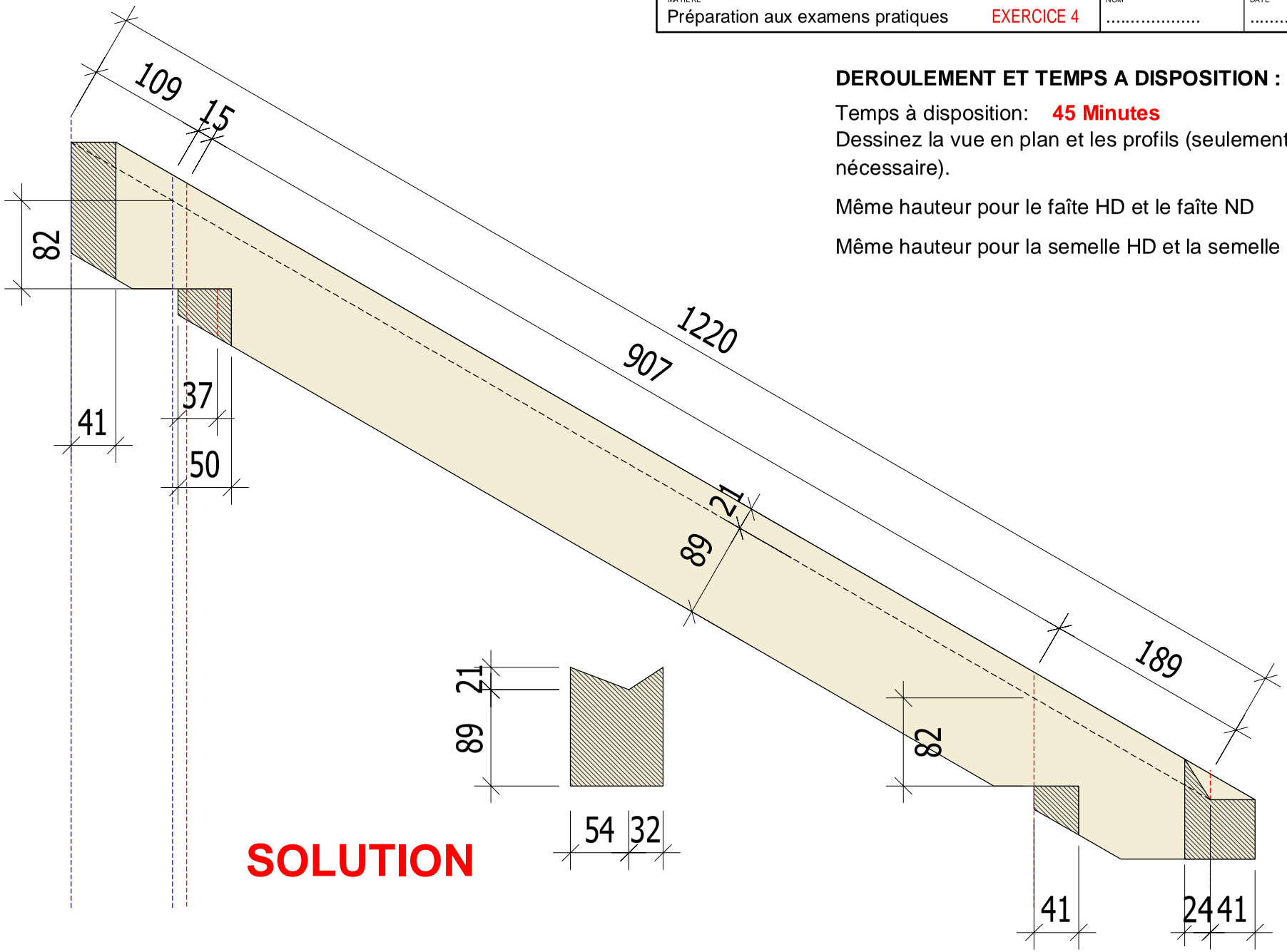

CONTENU DU PLAN			
NOUE ET EMPANONS		FRE CEM FÉDÉRATION ROMANDE DES ENTREPRISES DE CHARPENTERIE D'ÉBÉNISTERIE ET DE MENUISERIE — holzbauschweiz	
MATIERE	NOM	DATE	ECH.
Préparation aux examens pratiques EXERCICE 4	.....	.....	1 : 10

DEROULEMENT ET TEMPS A DISPOSITION :

Temps à disposition: **45 Minutes**

Dessinez la vue en plan et les profils (seulement ce qui est nécessaire).

Même hauteur pour le faîte HD et le faîte ND

Même hauteur pour la semelle HD et la semelle ND.